Boyutlar (Büyük-Orta-Küçük) Çalışma Sayfası

Adı soyadı: ..... Tarih: .....

Yönerge

1.

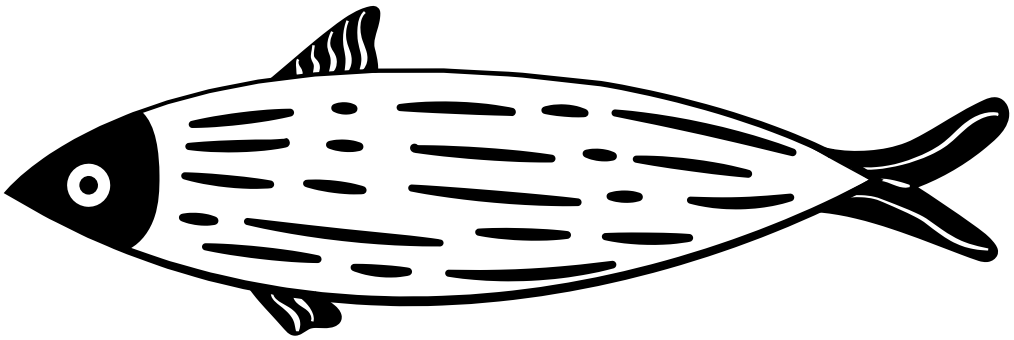

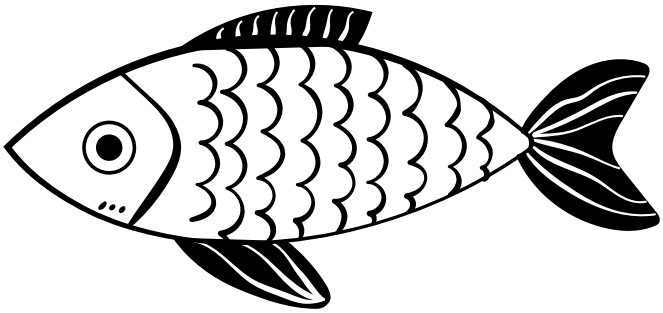

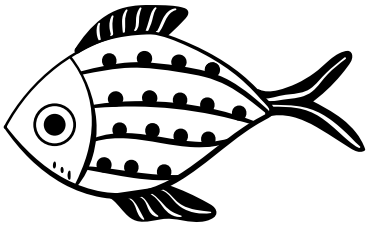

Aşağıdaki balıklardan en büyük olan hangisi? Bul ve göster.
2. En büyük balığı sarıya boya.
3. En küçük balığı maviye boya.
4. Orta büyüklükteki balığı turuncuya boya.

Boyutlar (Uzun-Kısa) Çalışma Sayfası

Adı soyadı: ..... Tarih: .....

Yönerge

1.

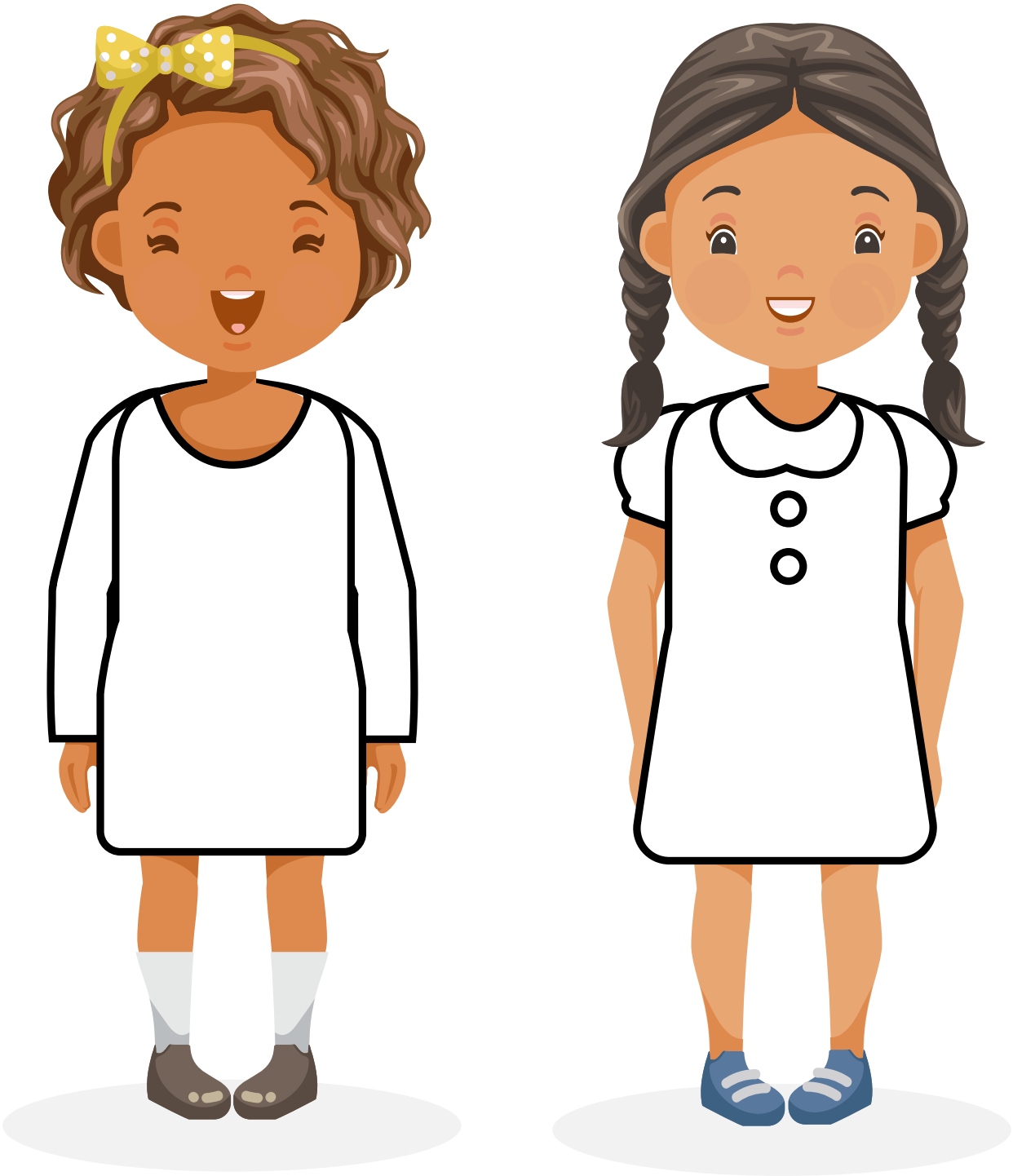

Ailende en kısa saçlı kim? Adını söyle.
2. Ailende en uzun saçlı kim? Adını söyle.
3. Uzun saçlı kızın elbisesini pembeye boya.
4. Kısa saçlı kızın elbisesini mora boya.

Boyutlar (Dar-Geniş) Çalışma Sayfası

Adı soyadı: ..... Tarih: .....

Yönerge

1.

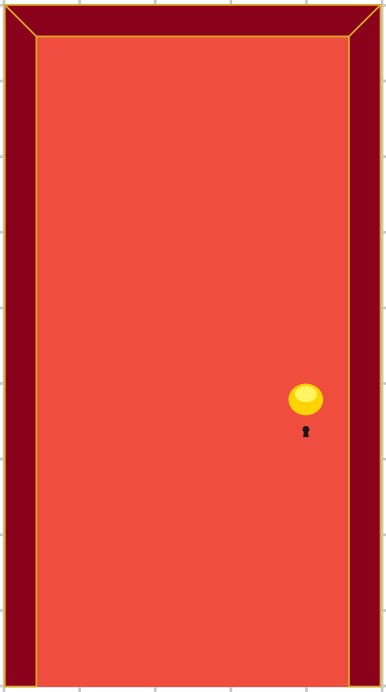

Aşağıdaki kapılardan hangisi daha dar? Bul ve göster.
2.

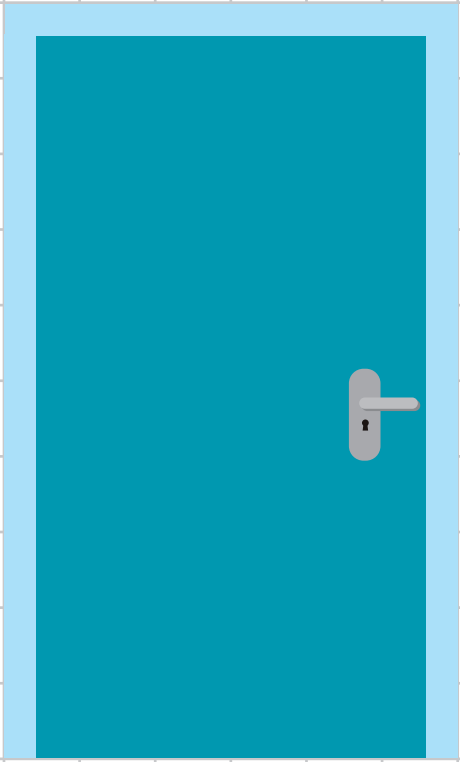

Geniş kapının yanına, daha geniş bir kapı resmi yap.

Boyutlar (Yüksek-Alçak) Çalışma Sayfası

Adı soyadı: ..... Tarih: .....

Yönerge

1.

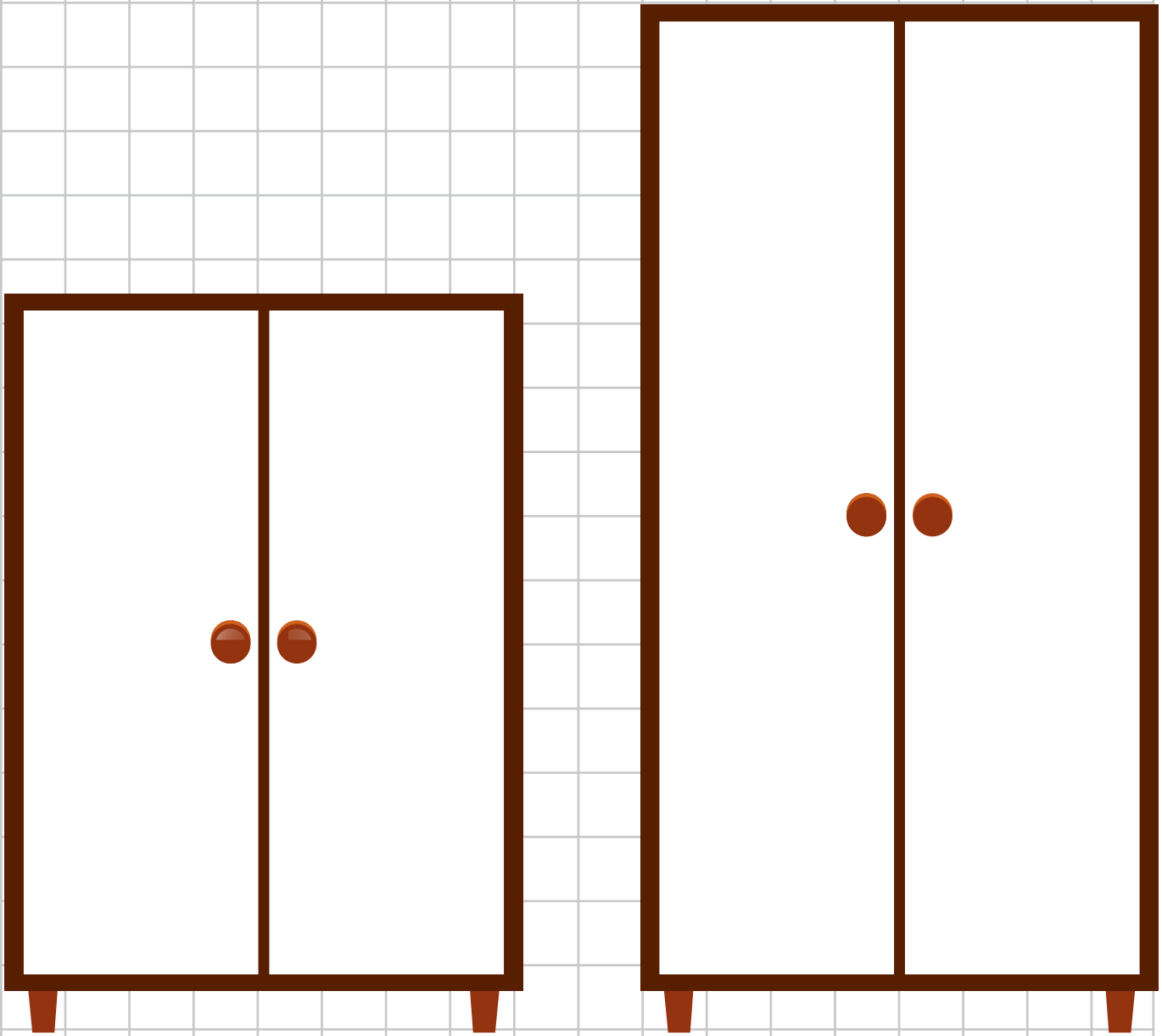

Hangi dolap daha yüksek? Göster ve kapağına bir kedi resmi çiz.
2. Hangi dolap daha alçak? Göster ve kapağına bir kuş resmi çiz.

Boyutlar (Kalın-İnce) Çalışma Sayfası

Adı soyadı: ..... Tarih: .....

Yönerge

1.

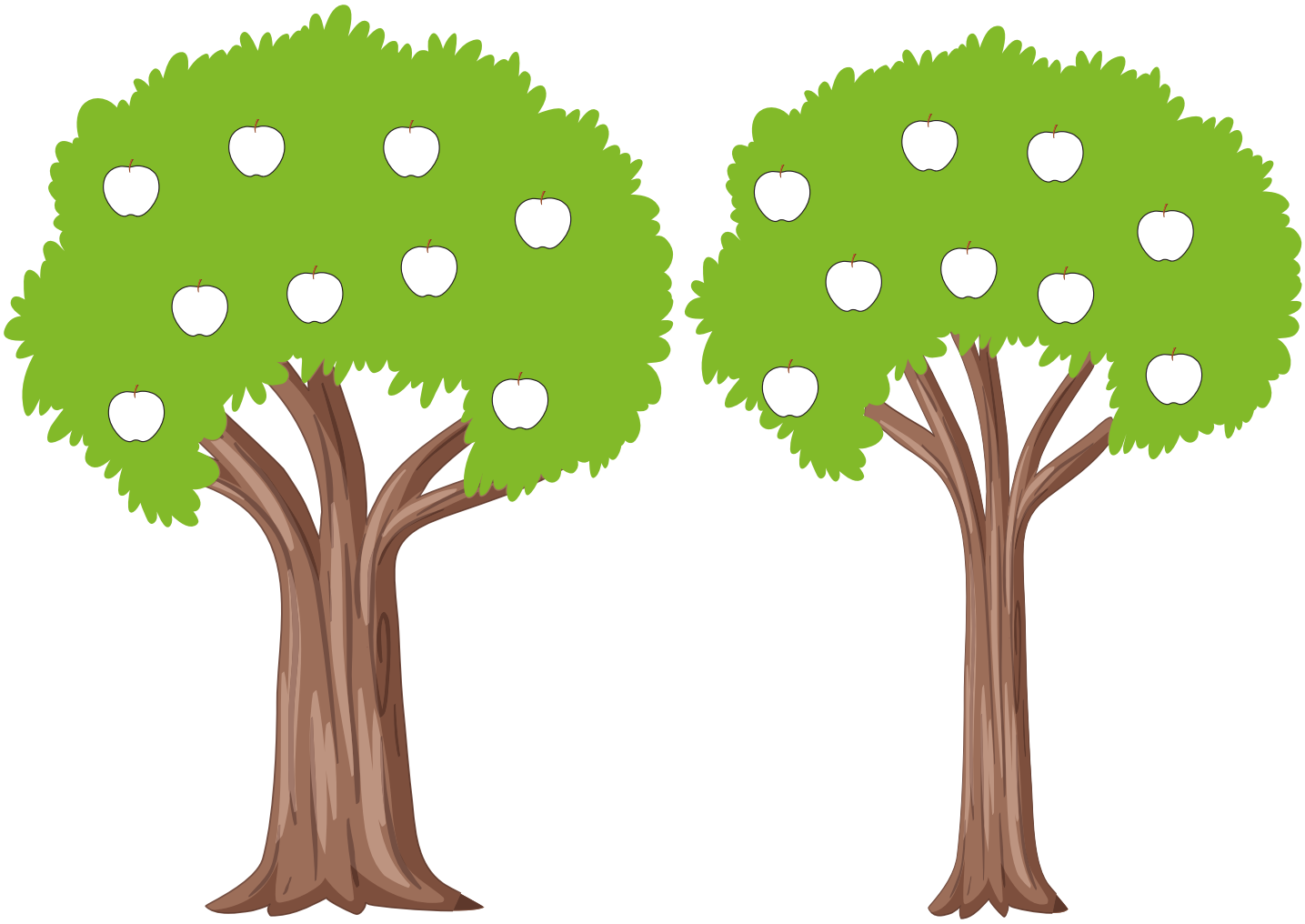

Hangi ağaç daha kalın? Göster.
2. Hangi ağaç daha ince? Göster.
3. Kalın gövdeli ağaçtaki elmaları yeşile boya.
4. İnce gövdeli ağaçtaki elmaları kırmızıya boya.